Домашнее задание 27.05.2026

Замена

Задание 1

Решите неравенство:

$$\frac{9^x - 3^{x+2} + 20}{3^x - 3} + \frac{9^x - 3^{x+2} + 1}{3^x - 9} \leqslant 2 \cdot 3^x - 6.$$

Задание 2

Решите неравенство:

$$\frac{\log_2(32x)}{\log_2 x - 5} + \frac{\log_2 x - 5}{\log_2(32x)} \geqslant \frac{\log_2 x^{16} + 18}{\log_2^2 x - 25}.$$

ОДЗ логарифма

Задание 1

Решите неравенство:

$$\log_3(2x+1)+\log_3\left(\frac{1}{32x^2}+1\right)\geqslant\log_3\left(\frac{1}{16x}+1\right).$$

Задание 2

Решите неравенство:

$$2\log_2(x\sqrt{5}) - \log_2\left(\frac{x}{1-x}\right) \leqslant \log_2\left(5x^2 + \frac{1}{x} - 2\right).$$

Модуль в логарифме

Задание 1

Решите неравенство:

$$9\log_7(x^2+x-2) \leqslant 10+\log_7\frac{(x-1)^9}{x+2}.$$

Задание 2

Решите неравенство:

$$x^2 \log_{343}(5-x) \leqslant \log_7(x^2-10x+25).$$

Смешанное неравенство

Задание 1

Решите неравенство:

$$\frac{x^3 - x^2 - x + 1}{4^{x^2} - 16 \cdot 2^{x^2} + 64} \leqslant 0.$$

Задание 2

Решите неравенство:

$$\frac{\log_3 x^2 - \log_5 x^2}{\log_{15}^2 (2x^2 - 6x + 4{,}5) + 1} \geqslant 0.$$

Рационализация

Задание 1

Решите неравенство:

$$\frac{2^{3x} - 10 \cdot 2^{2x} + 17 \cdot 2^{x} - 8}{x} \geqslant 0.$$

Задание 2

Решите неравенство:

$$\frac{\log_2\left(2x^2-17x+35\right)-1}{\log_7\left(x+6\right)}\leqslant 0.$$

Ответы

1.1 $(-\infty; 1) \cup [\log_3 7; 2)$;

1.2 $\left(0; \dfrac{1}{32}\right) \cup \{16\} \cup (32; +\infty)$;

2.1 $\left[-\dfrac{1}{4}; -\dfrac{1}{16}\right) \cup (0; +\infty)$;

2.2 $\left(0; \dfrac{\sqrt{5}}{5}\right] \cup \left[\dfrac{1}{2}; 1\right)$;

3.1 $[-9; -2) \cup (1; 5]$;

3.2 $[-\sqrt{6}; \sqrt{6}] \cup [4; 5)$;

4.1 $\left(-\infty; -\sqrt{3}\right) \cup \left(-\sqrt{3}; -1\right] \cup \{1\}$;

4.2 $(-\infty; -1] \cup [1; 1{,}5) \cup (1{,}5; +\infty)$;

5.1 $(-\infty; 0) \cup [3; +\infty)$;

5.2 $(-6; -5) \cup [3; 3{,}5) \cup (5; 5{,}5]$.