Домашнее задание 31.05.2026

Аналитика

Задание 1

Найдите все значения параметра a, при каждом из которых уравнение

$$\frac{2a - x^2 + 3x}{x - a^2} = 0$$

имеет ровно два различных решения.

Задание 2

Найдите все значения параметра a, при каждом из которых уравнение

$$\big((a-3)x^2+6x\big)^2-6\big((a-3)x^2+6x\big)+9-a^2=0$$

имеет ровно два различных решения.

Задание 3

Найдите все значения параметра a, при каждом из которых система уравнений

$$\begin{cases} x^2 + y^2 - 4(a+1)x - 2ay + 5a^2 + 8a + 3 = 0, \\ y^2 = x^2 \end{cases}$$

имеет ровно четыре различных решения.

Задание 4

Найдите все значения параметра a, при каждом из которых уравнение

$$\sqrt{x^2 - a^2} = \sqrt{4x^2 - (4a+1)x + a}$$

на отрезке $[0; 1]$ имеет единственное решение.

Задание 5

Найдите все значения параметра a, при каждом из которых уравнение

$$a|x+2|+(1-a)|x-2|+3=0$$

имеет ровно два различных решения.

Плоскость Oxa

Задание 1

Найдите все значения параметра a, при каждом из которых уравнение

$$\frac{x^2 - 4x + a}{5x^2 - 6ax + a^2} = 0$$

имеет ровно два различных решения.

Задание 2

Найдите все значения параметра a, для каждого из которых уравнение

$$\log_{x+1}(a + x - 6) = 2$$

имеет хотя бы одно решение, принадлежащее промежутку $(-1; 1]$.

Задание 3

Найдите все значения параметра a, при каждом из которых система уравнений

$$\begin{cases} (|x+1|+|x-3|-y)\sqrt{10-x-y}=0, \\ y=x+a \end{cases}$$

имеет ровно два различных решения.

Задание 4

Найдите все значения параметра a, при каждом из которых уравнение

$$\sqrt{3x-2}\cdot\ln(x-a)=\sqrt{3x-2}\cdot\ln(2x+a)$$

имеет единственное решение на отрезке $[0;1]$.

Задание 5

Найдите все значения параметра a, при каждом из которых уравнение

$$x^2 + a^2 + x - 7a = |7x + a|$$

имеет больше двух различных решений.

Плоскость Oxy

Задание 1

Найдите все значения параметра a, при каждом из которых система уравнений

$$\begin{cases} \dfrac{(y^2 - xy + 3x - y - 6)\sqrt{x+4}}{\sqrt{4-x}} = 0, \\ x + y + a = 0. \end{cases}$$

имеет ровно два различных решения.

Задание 2

Найдите все значения параметра a, при каждом из которых система уравнений

$$\begin{cases} (xy - x + 8) \cdot \sqrt{y - x + 8} = 0, \\ y = 2x + a \end{cases}$$

имеет ровно два различных решения.

Задание 3

Найдите все значения параметра a, при каждом из которых система

$$\begin{cases} (x^2+y^2+6x)\cdot\sqrt{x+y+6}=0, \\ y=a(x-3) \end{cases}$$

имеет ровно два различных решения.

Задание 4

Найдите все значения параметра a, при каждом из которых система

$$\begin{cases} \sqrt{16-y^2} = \sqrt{16-a^2x^2}, \\ x^2+y^2 = 8x+4y \end{cases}$$

имеет ровно два различных решения.

Задание 5

Найдите все значения параметра a, при каждом из которых система

$$\begin{cases} y(y+1) \leqslant 0, \\ 3x^2 + 3y^2 - 6a(x+y) + 5a^2 - 6x + 4a + 3 = 0 \end{cases}$$

имеет единственное решение.

Усложнённая аналитика

Задание 1

Найдите все значения параметра a, при каждом из которых уравнение

$$a|x+2|+(1-a)|x-2|+3=0$$

имеет ровно два различных решения.

Задание 2

Найдите все значения параметра a, при каждом из которых уравнение

$$|x^2 - a^2| = |x + a|\sqrt{x^2 - ax + 4a}$$

имеет ровно два различных решения.

Задание 3

Найдите все значения параметра a, при каждом из которых уравнение

$$|\cos^2 x + 2\sin x - 2a| = \cos^2 x + \sin x + 2a$$

имеет на промежутке $\left[-\frac{\pi}{2}; 0\right)$ единственное решение.

Задание 4

Найдите все значения параметра a, при каждом из которых уравнение

$$\operatorname{tg}\left(\frac{\pi x}{2}\right) \cdot \log_3(a-2x) = -\log_3(a-2x)$$

имеет единственное решение на отрезке $[-2; 0]$.

Задание 5

Найдите все значения параметра a, при каждом из которых система уравнений

$$\begin{cases} \log_7(36 - y^2) = \log_7(36 - a^2y^2), \\ x^2 + y^2 = 2x + 6y \end{cases}$$

имеет ровно два различных решения.

Задание 6

Найдите все значения параметра a, при каждом из которых уравнение

$$\sqrt{5-7x}\cdot\ln(9x^2-a^2)=\sqrt{5-7x}\cdot\ln(3x+a)$$

имеет единственное решение.

Анализ замены

Задание 1

Найдите все значения параметра a, при каждом из которых уравнение

$$5\cos 2x + 1 = 2(3 - 4\sin x - a)\sin x$$

имеет хотя бы одно решение.

Задание 2

Найдите все значения параметра a, при каждом из которых уравнение

$$2^x - a = \sqrt{4^x - 3a}$$

имеет единственное решение.

Задание 3

Найдите все значения параметра a, при каждом из которых уравнение

$$|a-4|x^4 - 2ax^2 + |a-30| = 0$$

имеет хотя бы два различных решения.

Теорема о расположении корней

Задание 1

Найдите все значения параметра a, при каждом из которых уравнение

$$\frac{4a}{a-6} \cdot 3^{|x|} = 9^{|x|} + \frac{3a+4}{a-6}$$

имеет ровно два различных решения.

Задание 2

Найдите все значения параметра a, при каждом из которых уравнение

$$\frac{1-2a\sqrt{1+x^2}+a\left(1+x^2\right)}{\left(1+x^2\right)-2\sqrt{1+x^2}}=3$$

имеет хотя бы одно решение.

Задание 3

Найдите все значения параметра a, при каждом из которых неравенство

$$(a+2)4^{|x-1|} - 2a \cdot 2^{|x-1|} + 3a + 1 > 0$$

выполняется при всех действительных x.

Задание 4

Найдите все значения параметра a, при каждом из которых уравнение

$$2\sin^2 x - 3\cos x \sin x - 3\cos^2 x = a$$

не имеет решений, удовлетворяющих неравенству $0 \leqslant x < \dfrac{\pi}{2}$.

Задание 5

Найдите все значения параметра a, при каждом из которых уравнение

$$(5x + |x - a^2| - 4|x + 1| - a^2)^2 + (a + 2)(5x + |x - a^2| - 4|x + 1| - a^2) + 1 = 0$$

имеет ровно два различных решения.

xOa VS xOy

Задание 1

Найдите все значения параметра a, при каждом из которых система уравнений

$$\begin{cases} x + y = a, \\ |y| = |x^2 - 2x|. \end{cases}$$

имеет ровно два различных решения.

Задание 2

Найдите все значения параметра a, при каждом из которых система уравнений

$$\begin{cases}(x^2-6x-y+2)\sqrt{x-y+2}=0,\\ y=4x+a\end{cases}$$

имеет ровно два различных решения.

Ответы

Аналитика

1. $a \in \left(-\frac{9}{8}; -1\right) \cup (-1; 0) \cup (0; 2) \cup (2; +\infty)$;
2. $a \in (-\infty; 0) \cup \{3\} \cup (6; +\infty)$;
3. $a \in \left(\frac{-2-\sqrt{2}}{3}; -1\right) \cup (-1; -0{,}6) \cup (-0{,}6; -2+\sqrt{2})$;
4. $a \in [-0{,}25; 0) \cup [0{,}5; 1]$.

Плоскость Oxa

1. $a \in (-\infty; -5) \cup (-5; 0) \cup (0; 3) \cup (3; 4)$;
2. $a \in \left[\frac{27}{4}, 7\right) \cup (7, 9]$;
3. $a \in \{1\} \cup [2; 26)$;
4. $a \in \left(-\frac{4}{3}; -\frac{1}{2}\right) \cup \left[-\frac{1}{3}; \frac{2}{3}\right)$;
5. $a \in [-1; 0] \cup [7; 8]$.

Плоскость Oxy

1. $a \in (-7; -6] \cup [1; 10)$;
2. $a \in (-16; -9] \cup \{-7; 9\}$;
3. $a \in \left[0; \frac{1}{2}\right] \cup \left\{-\frac{\sqrt{3}}{3}; \frac{\sqrt{3}}{3}\right\}$;
4. $a \in (-\infty; -2) \cup \left(-2; -\frac{1}{2}\right) \cup \{0\} \cup \left(\frac{1}{2}; 2\right) \cup (2; +\infty)$;
5. $a \in \{0; 1\}$.

Усложнённая аналитика

1. $a \in (-\infty; -0{,}75) \cup (1{,}75; +\infty)$;
2. $a \in (-\infty; -2] \cup (0; 2) \cup (2; +\infty)$;
3. $a \in \{-0{,}125\} \cup [0; +\infty)$;
4. $a \in [-3; -1) \cup \{0\} \cup (1; +\infty)$;
5. $a \in (-\infty; -3] \cup \left\{\pm\frac{1}{3}; 0\right\} \cup [3; +\infty)$;

6. $a \in \left(-\frac{15}{7}; -\frac{1}{2}\right] \cup \left[\frac{8}{7}; \frac{15}{7}\right)$;

Анализ замены

1. $a \in (-\infty; 1] \cup [5; +\infty)$;
2. $a \in (-3; 0) \cup (0; 3]$;
3. $a \in \left[\frac{60}{17}; 5\right] \cup [12; +\infty)$.

Теорема о расположении корней

1. $a \in \{-12\} \cup (6; +\infty)$;
2. $a \in (-\infty; 3) \cup [4; +\infty)$;
3. $a \in \left(-\frac{3}{2}; +\infty\right)$;
4. $a \in \left(-\infty; -\frac{1+\sqrt{34}}{2}\right) \cup [2; +\infty)$;
5. $a \in (-\infty; -4) \cup \left(0; \frac{9}{4}\right) \cup \left(\frac{9}{4}; +\infty\right)$.

xOa VS xOy

1. $a \in \left(-\infty; -\frac{1}{4}\right) \cup \left(\frac{9}{4}; +\infty\right)$;
2. $a \in \{-23\} \cup [-19; 2)$.